Aprende a interpretar el relieve y las curvas de niveles:

La teoría

- **Objetivo** : Aprender a interpretar las curvas de nivel y asociarlas a un relieve.

- **Situación** :
  - Se puede hacer en sala solo o en grupo con un proyector.
  - Se puede combinar con unas series de correr entre cada ficha y cronometrar la toma de decisión para las y los alumnos mas avanzados. (tipo recorrido en pista, patio, o bosque abierto donde se vea las balizas).

- **Como hacer el ejercicio**:

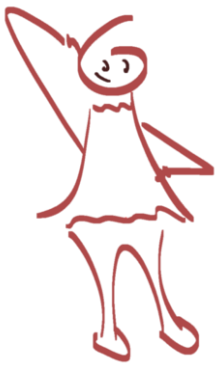

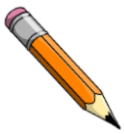

  - En el terreno existe cuestas y bajadas que representamos con las curvas de nivel (visto anteriormente). A “Ori” le gusta mas bien poco subir de mas para ir a una baliza. Tendrás que ayudar la a relacionar la forma del terreno representada en 3D al dibujo del mapa correcto que le corresponde.
  - Ojo: Fija te en las formas pero también si la pendiente esta fuerte o suave.
  - Como Ori bien sabe, el mapa SIEMPRE orientado.

- **1**.

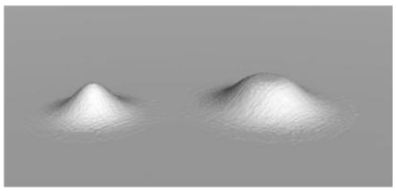

Nivel 1

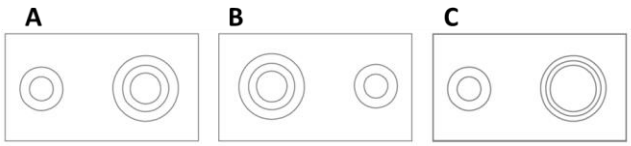

- **Material**: Imprimir y plastificar las 8 fichas para colocar en lugares o mesas diferentes para realizar un recorrido. + para cada alumno una tarjeta de control para apuntar los resultados con un lapiz o boli.

- **Soluciones** : ver ficha de soluciones

Eric Colon – Club Deportivo Navarra

Aprende a interpretar el relieve y las curvas de niveles:

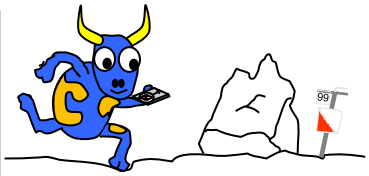

La practica

Indica a que mapa de curvas de nivel corresponde el relieve de la figura.

1.

Nivel 1

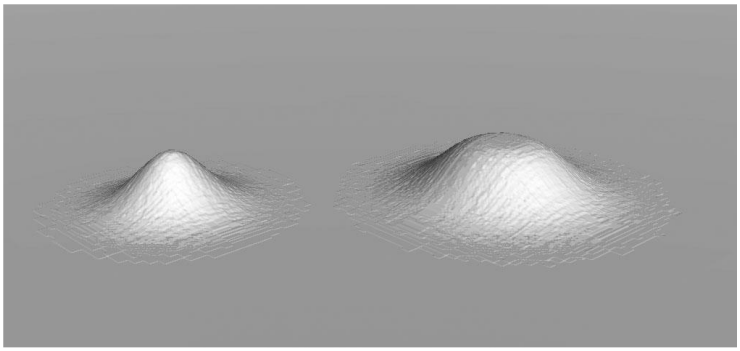

A

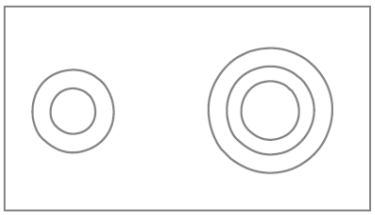

B

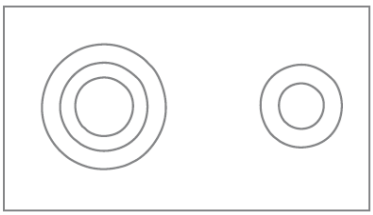

C

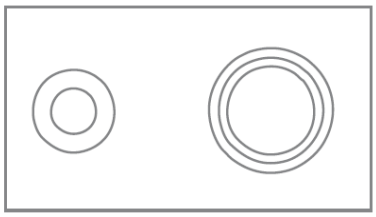

2.

Nivel 1

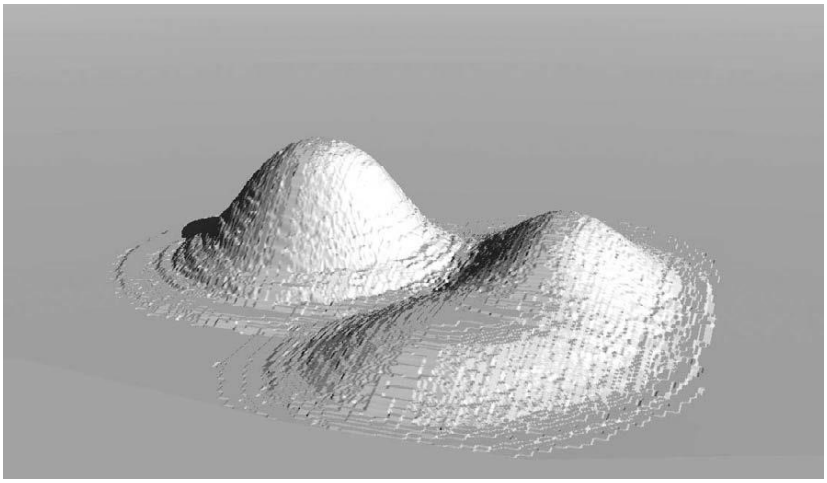

A

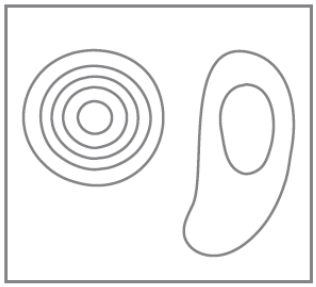

B

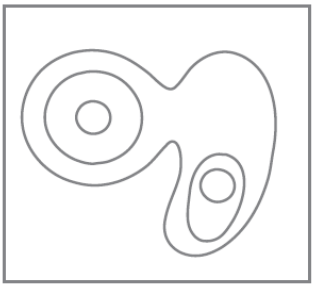

C

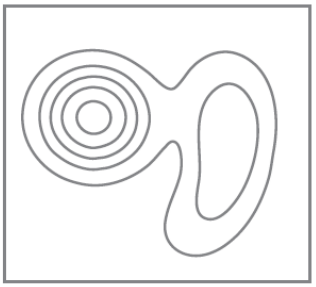

Eric Colon – Club Deportivo Navarra

Aprende a interpretar el relieve y las curvas de niveles:

La practica

3.

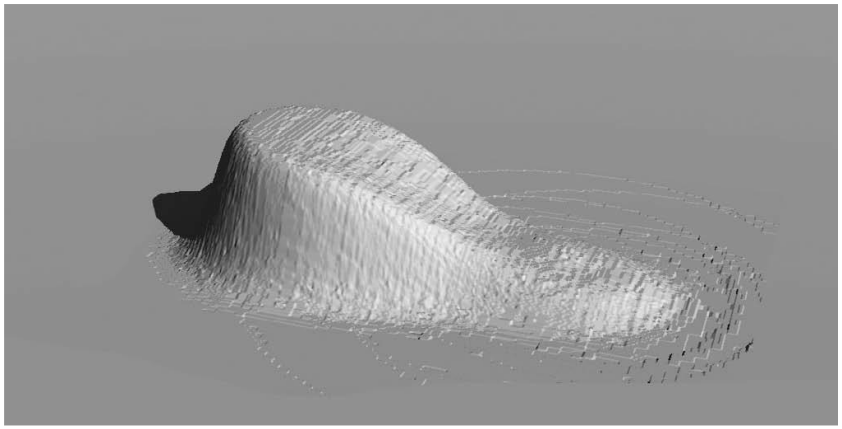

Nivel 1

A

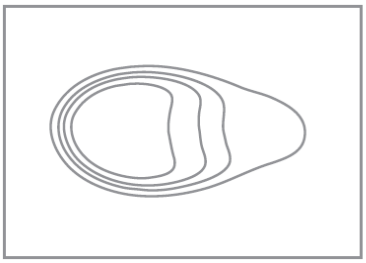

B

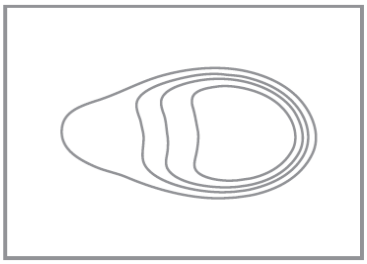

C

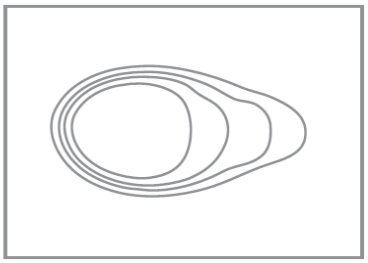

4.

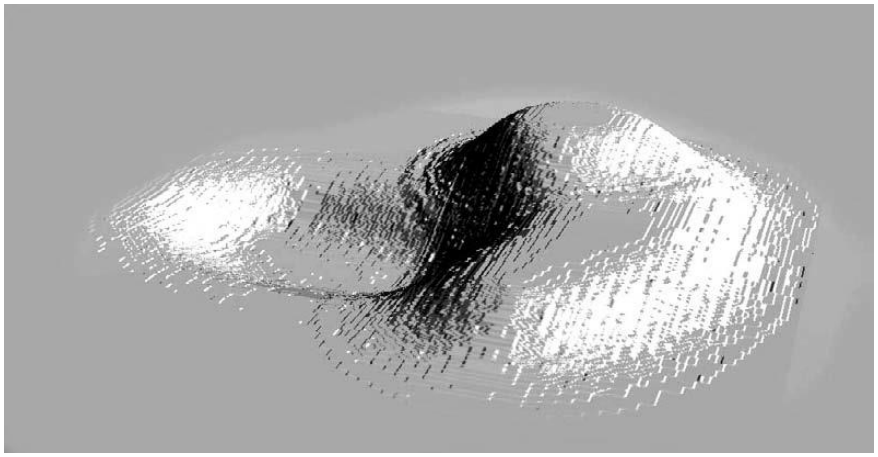

Nivel 1

A

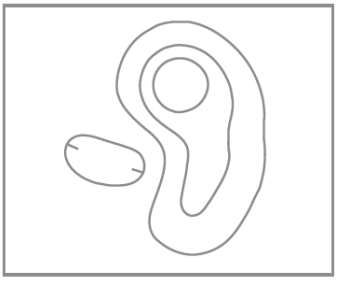

B

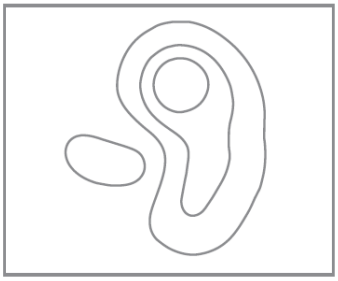

C

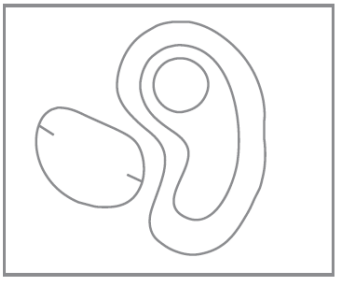

Eric Colon – Club Deportivo Navarra

Aprende a interpretar el relieve y las curvas de niveles:

La practica

5.

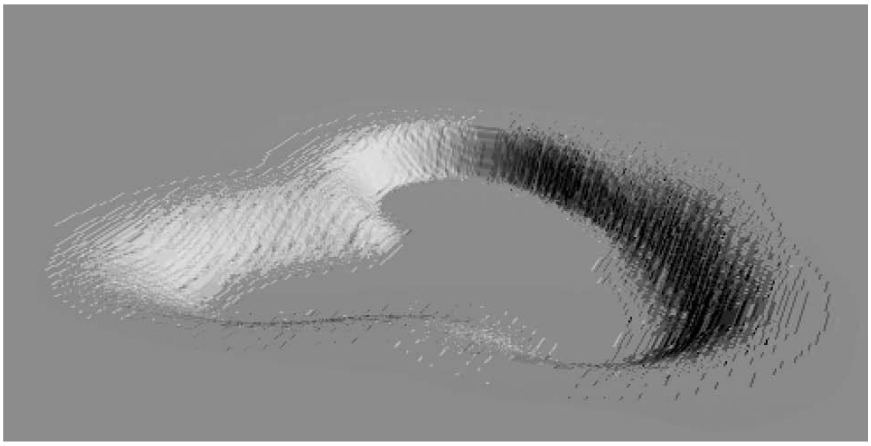

Nivel 1

A

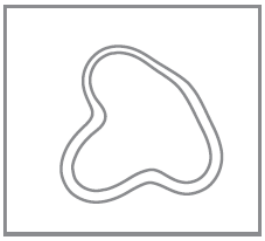

B

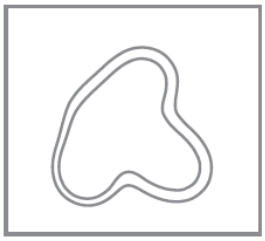

C

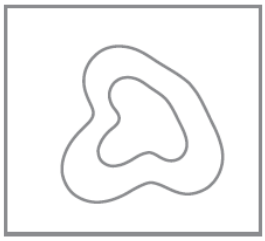

6.

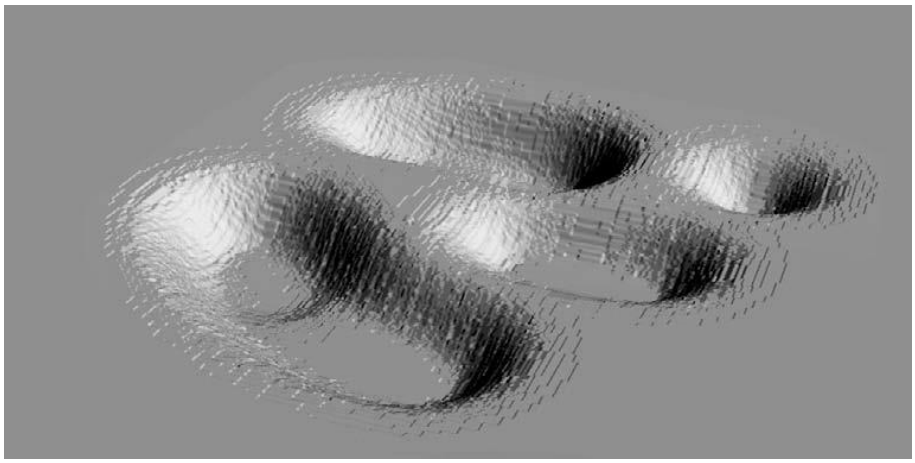

Nivel 1

A

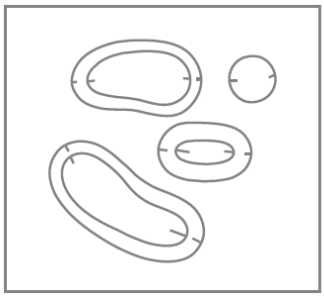

B

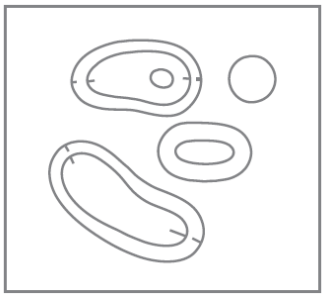

C

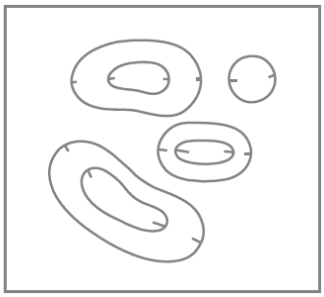

Eric Colon – Club Deportivo Navarra

Aprende a interpretar el relieve y las curvas de niveles:

La practica

7.

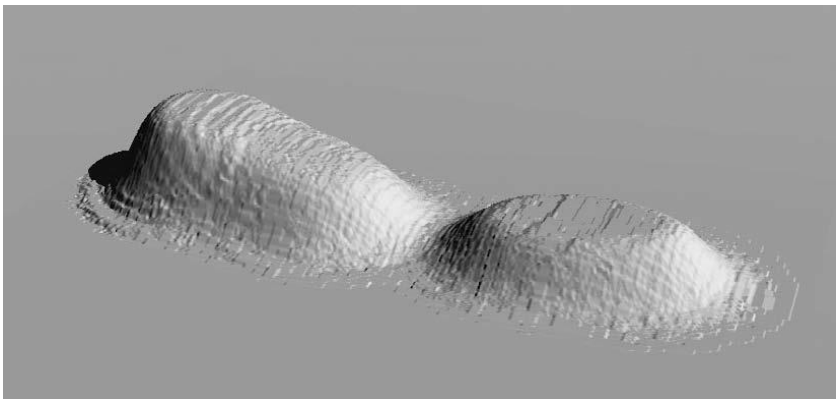

Nivel 1

A

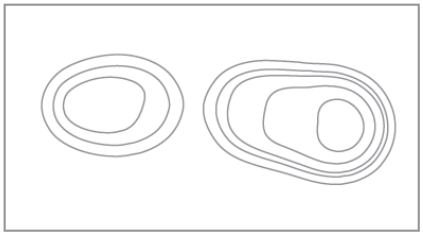

B

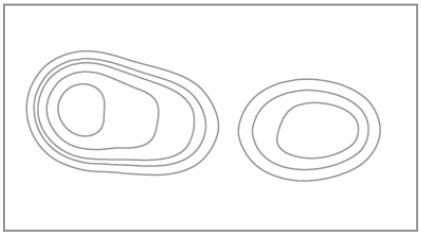

C

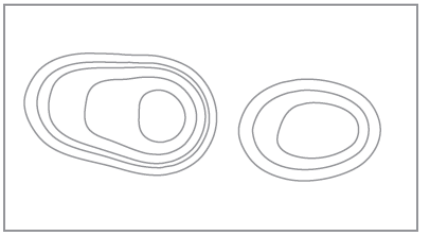

8.

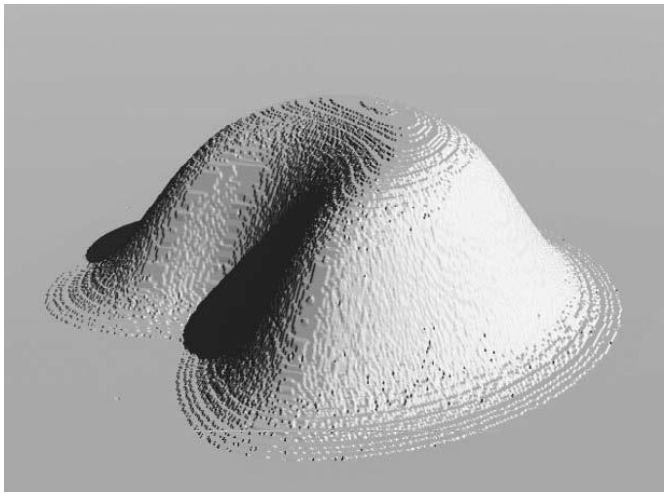

Nivel 1

A

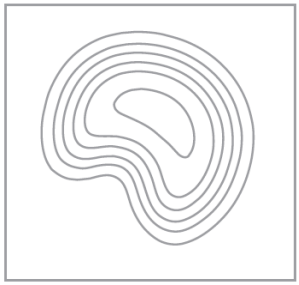

B

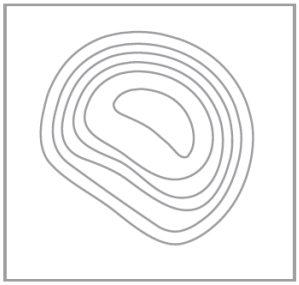

C

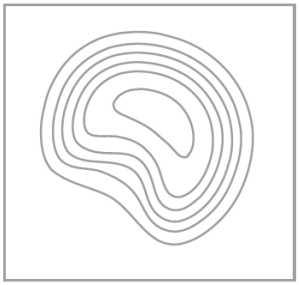

Eric Colon – Club Deportivo Navarra

Aprende a interpretar el relieve y las curvas de niveles:

La practica

9.

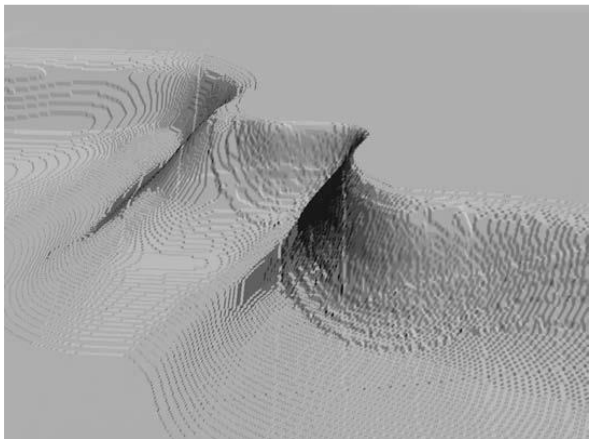

Nivel 2

A

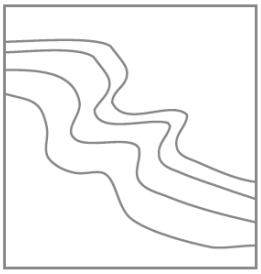

B

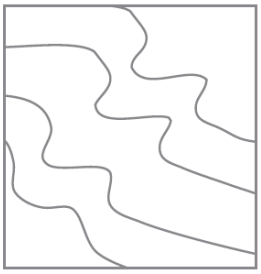

C

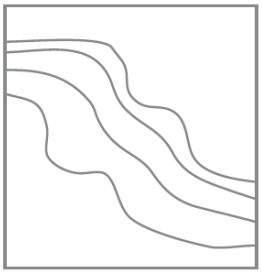

10.

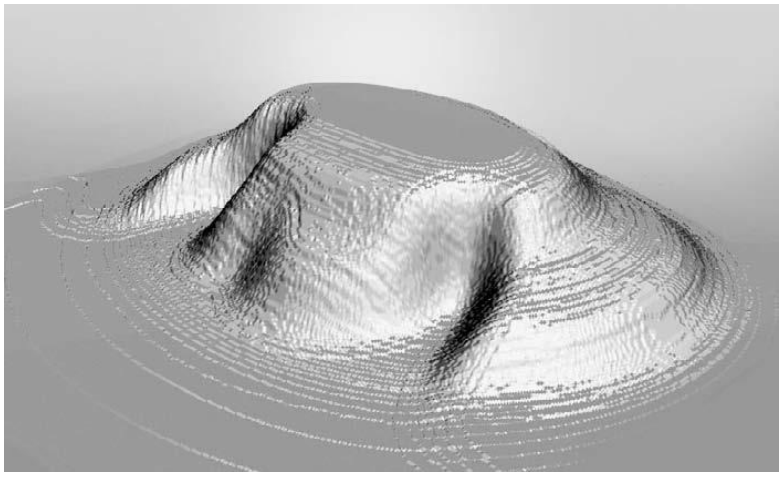

Nivel 2

A

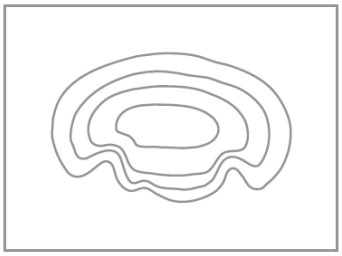

B

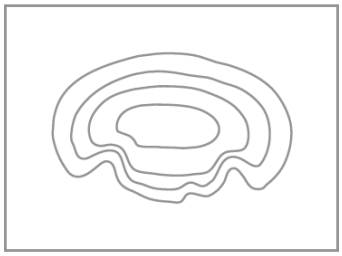

C

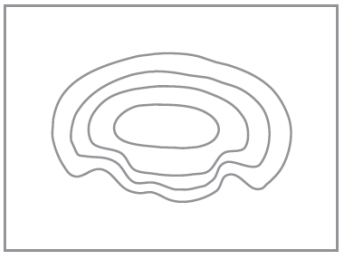

Eric Colon – Club Deportivo Navarra

Aprende a interpretar el relieve y las curvas de niveles:

La practica

11.

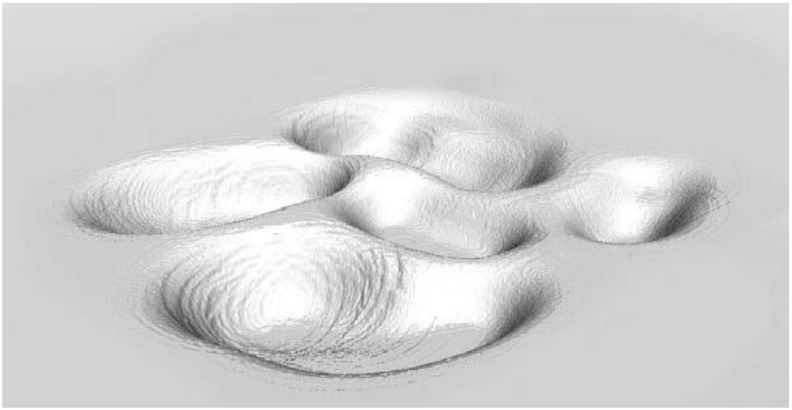

Nivel 2

A

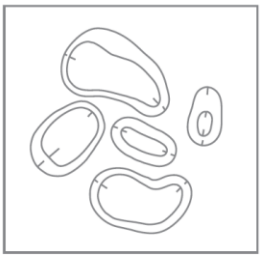

B

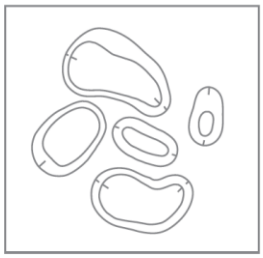

C

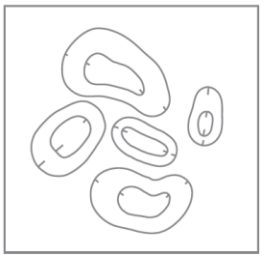

12.

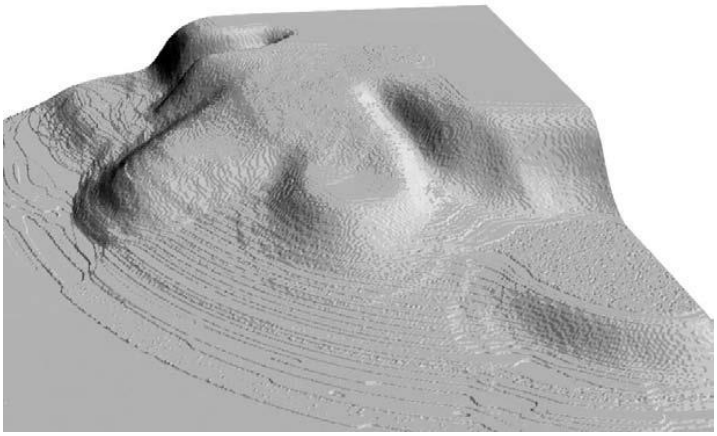

Nivel 2

A

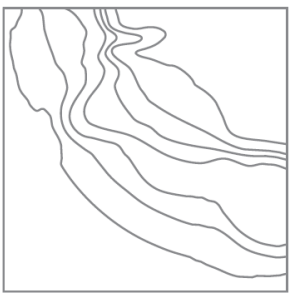

B

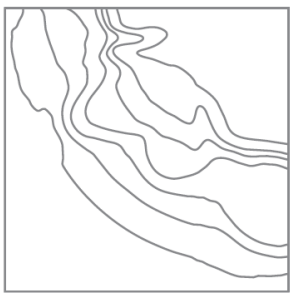

C

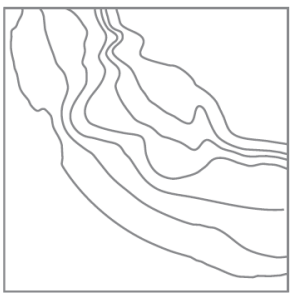

Eric Colon – Club Deportivo Navarra

Aprende a interpretar el relieve y las curvas de niveles:

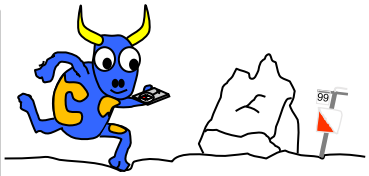

La practica

13.

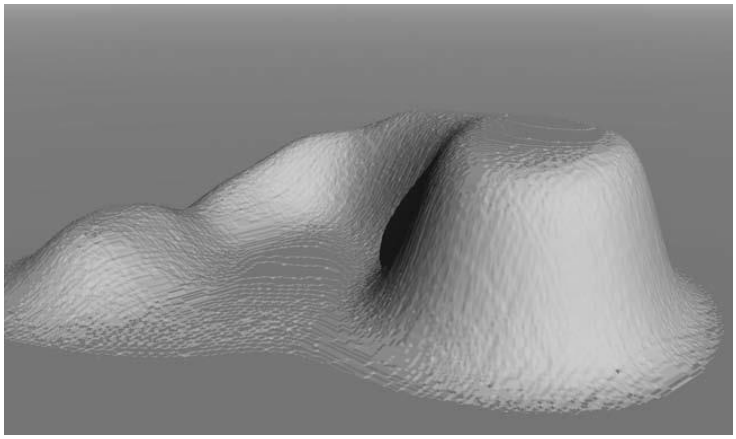

Nivel 2

A

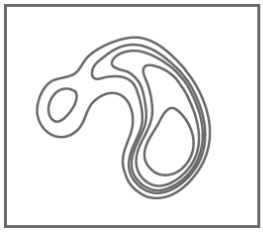

B

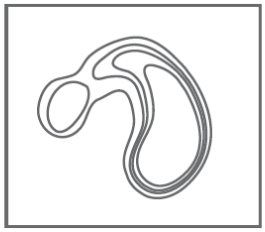

C

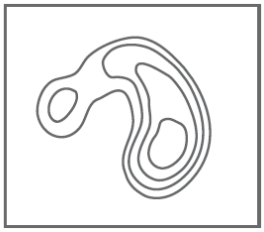

14.

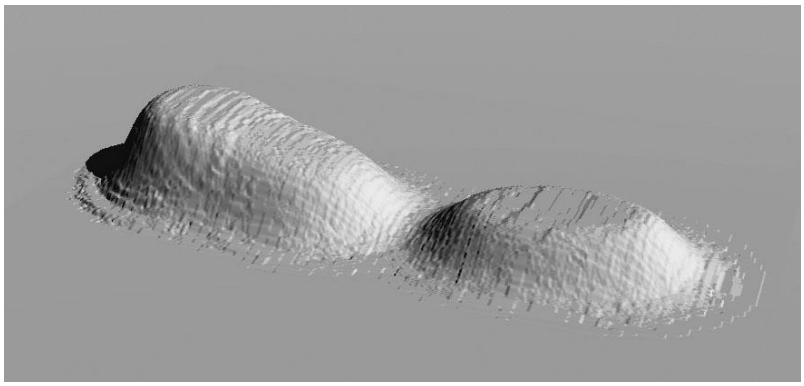

Nivel 2

A

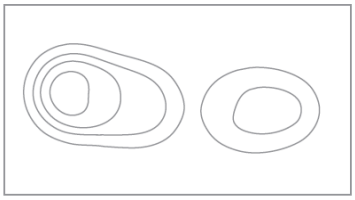

B

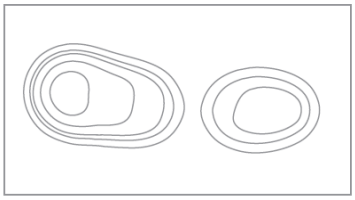

C

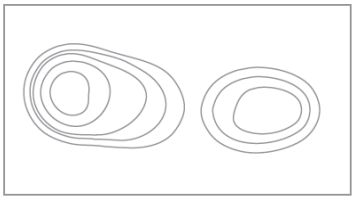

Eric Colon – Club Deportivo Navarra

Aprende a interpretar el relieve y las curvas de niveles:

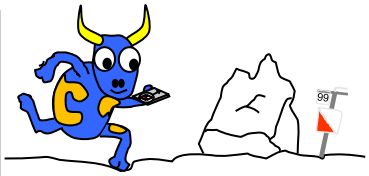

La practica

15.

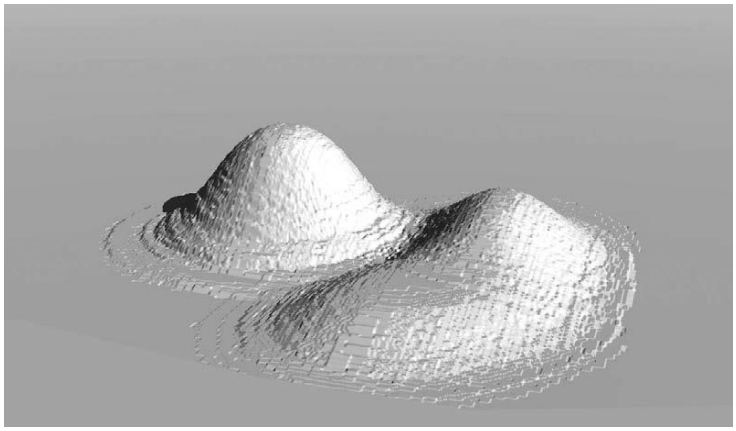

Nivel 2

A

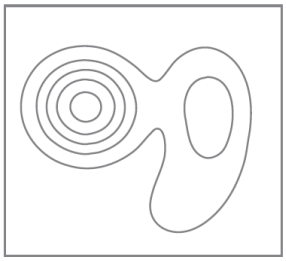

B

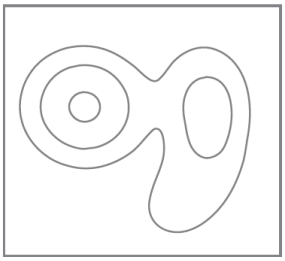

C

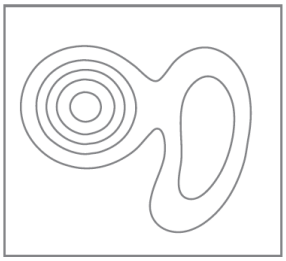

16.

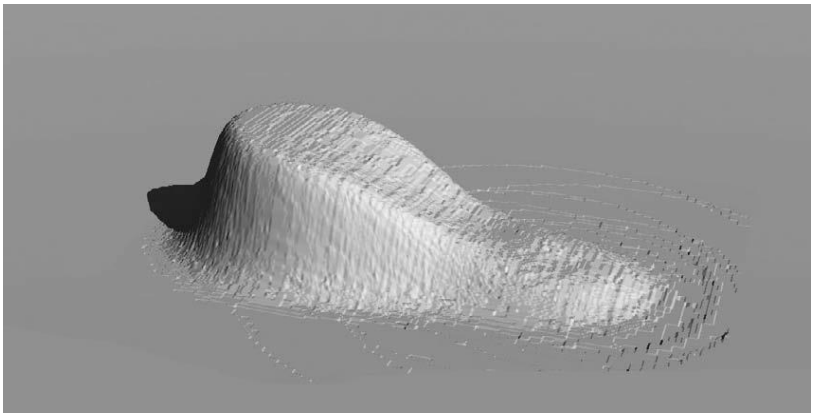

Nivel 2

A

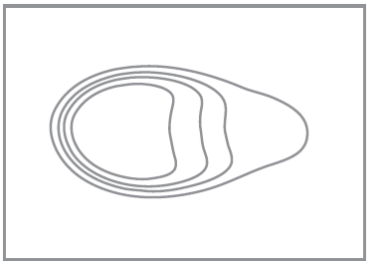

B

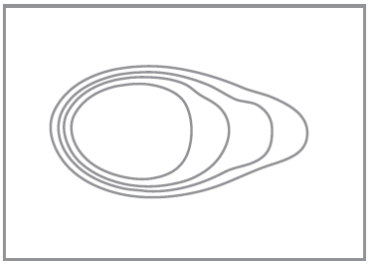

C

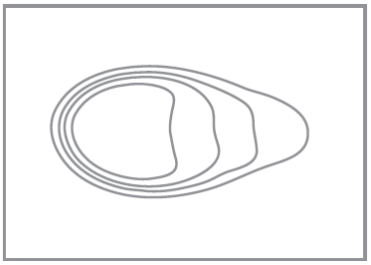

Eric Colon – Club Deportivo Navarra